CARTE A

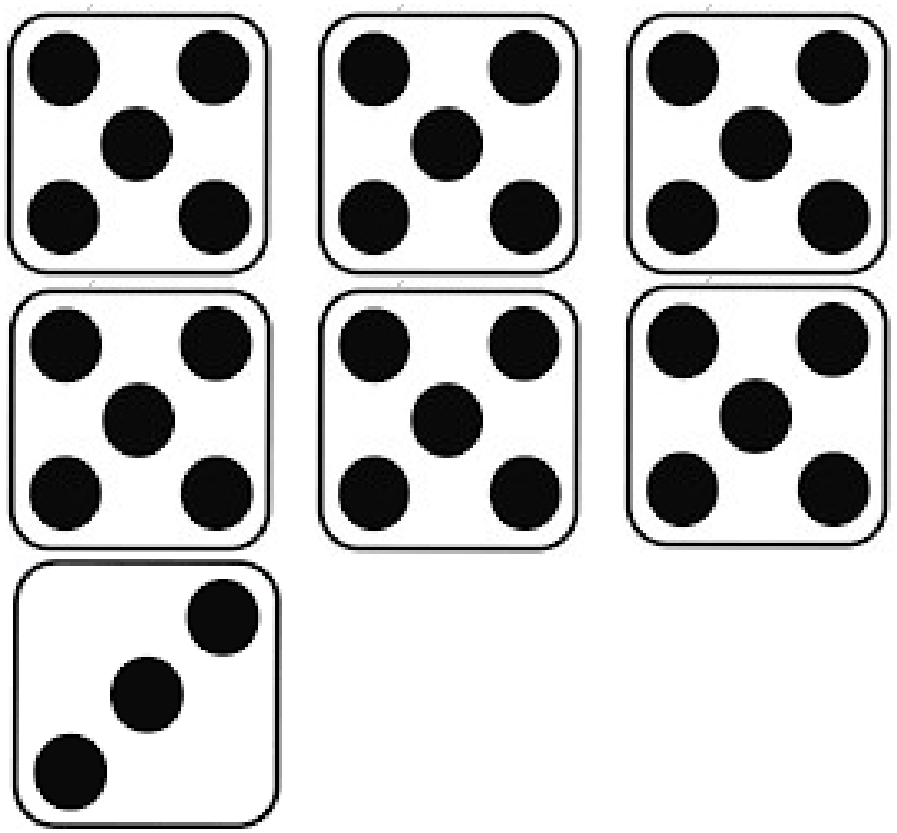

Quel est ce nombre ?

CARTE B

4 unités

3 dizaines

Quel est ce nombre ?

CARTE C

9 + 60

Quel est ce nombre ?

CARTE D

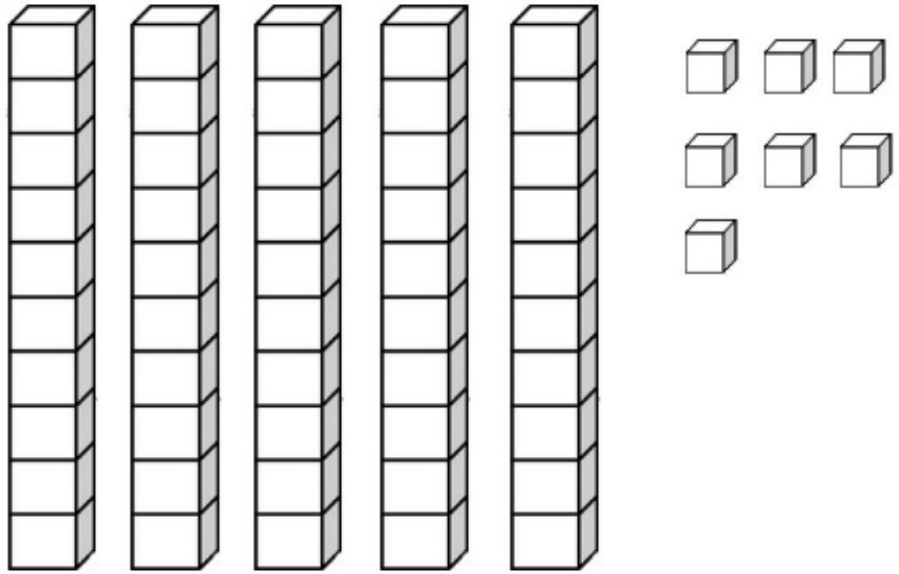

Quel est ce nombre ?

CARTE E

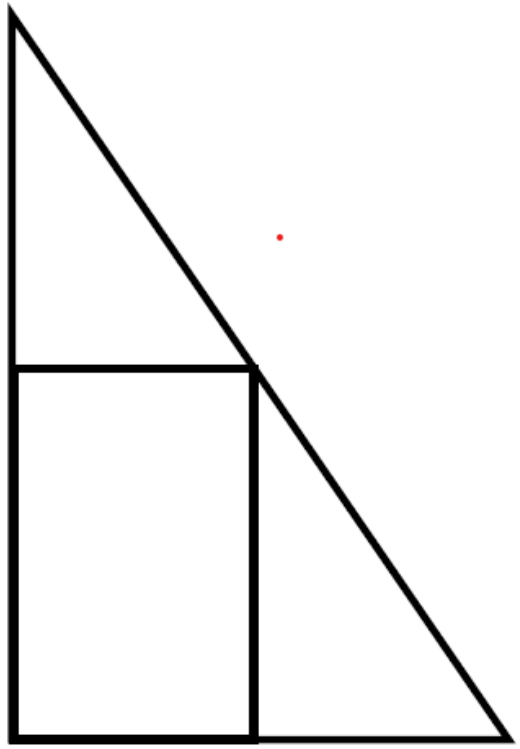

Combien y-a-t-il de triangles ?

CARTE F

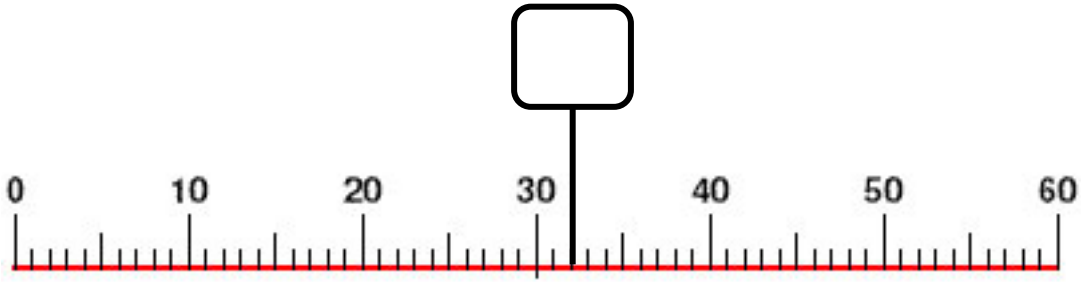

Quel est ce nombre ?

CARTE G

Dans la cour, il y a 6 vélos. Combien il y a-t-il de roues ?

CARTE H

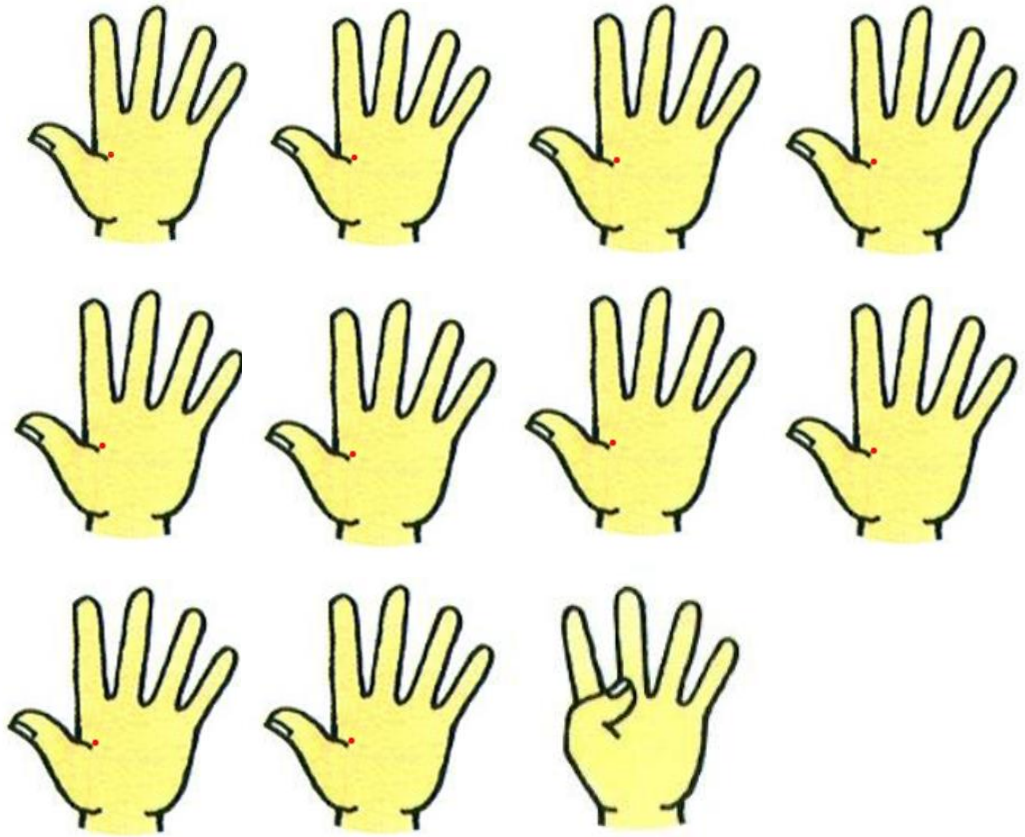

Quel est ce nombre ?

CARTE I

10 + 10 + 10 + 10 + 10 + 6 =

CARTE J

8 + 7 =

CARTE K

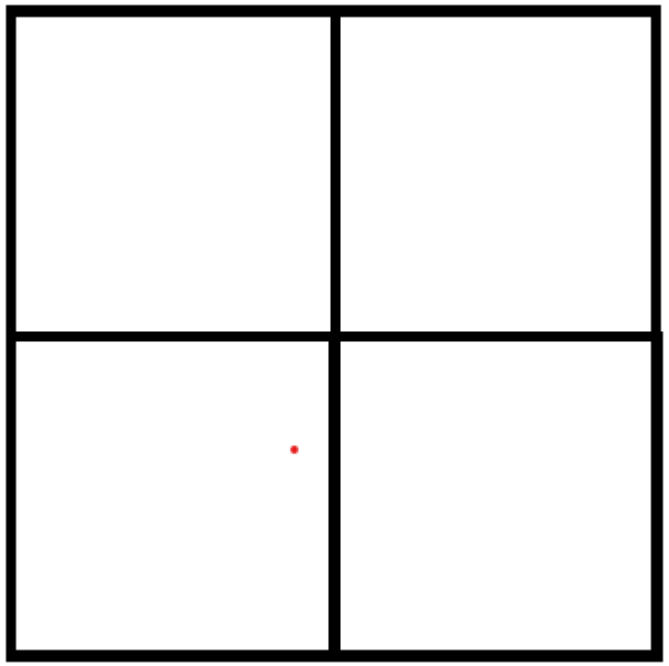

Combien y-a-t-il de carrés ?

CARTE L

7 unités

5 dizaines

Quel est ce nombre ?

CARTE K

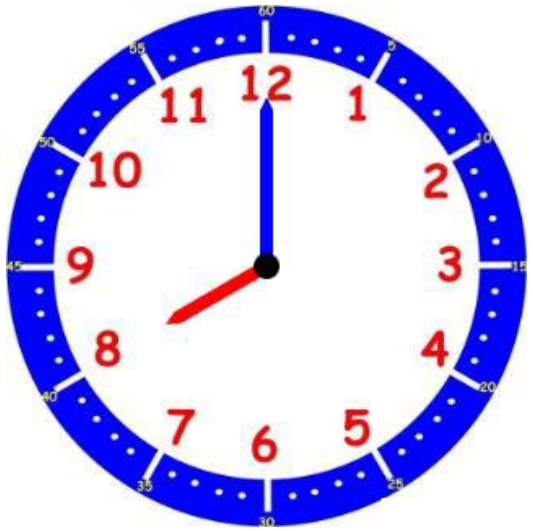

Quelle heure est-il ?

CARTE L

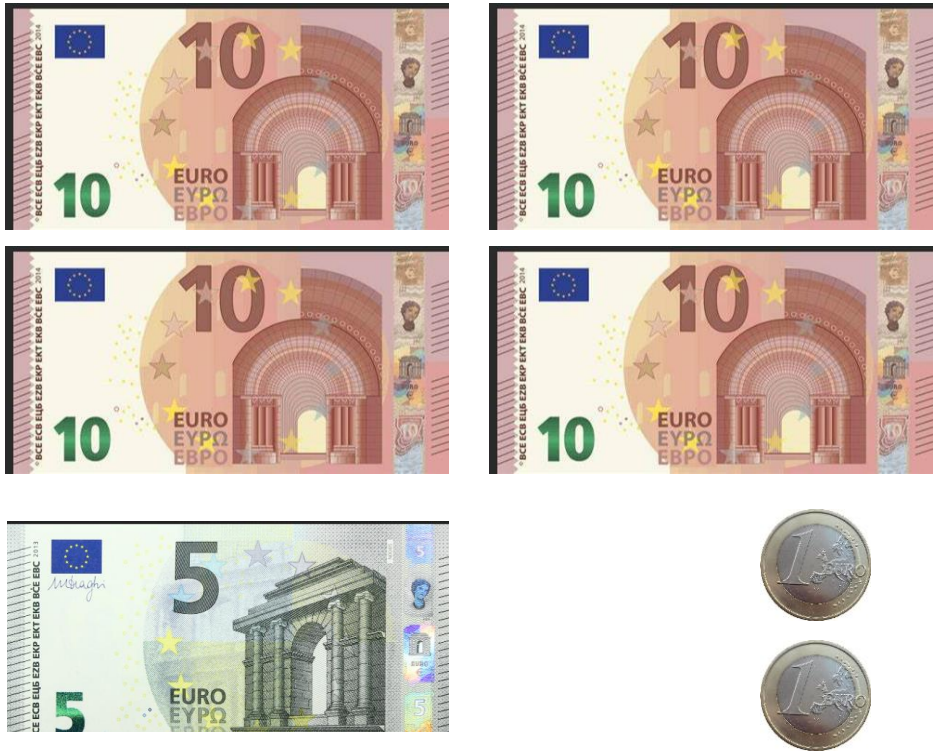

Quel est ce nombre ?

CARTE M

4 dizaines
14 unités

CARTE N

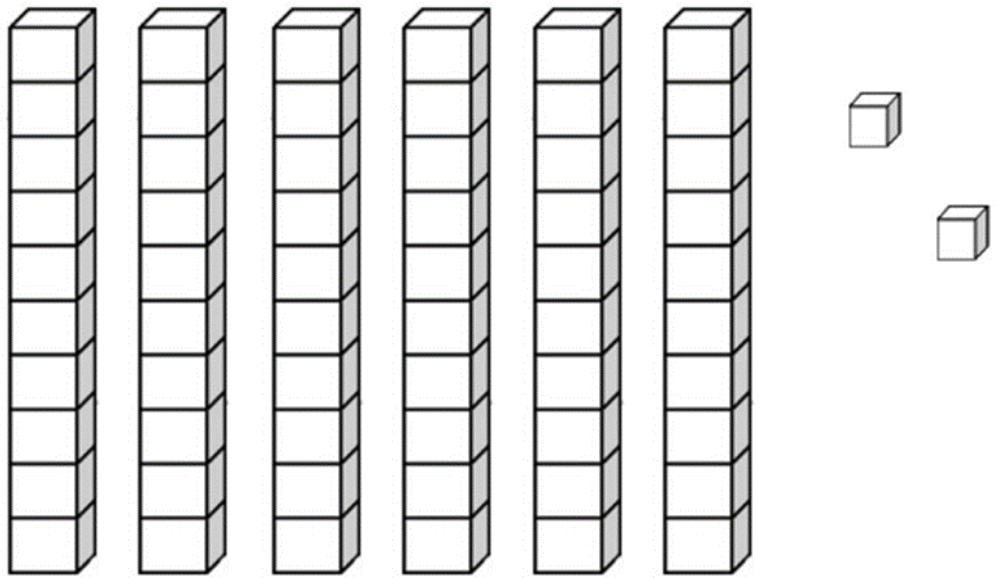

Quel est ce nombre ?

CARTE O

7 + 10 + 10 + 10 + 10 =